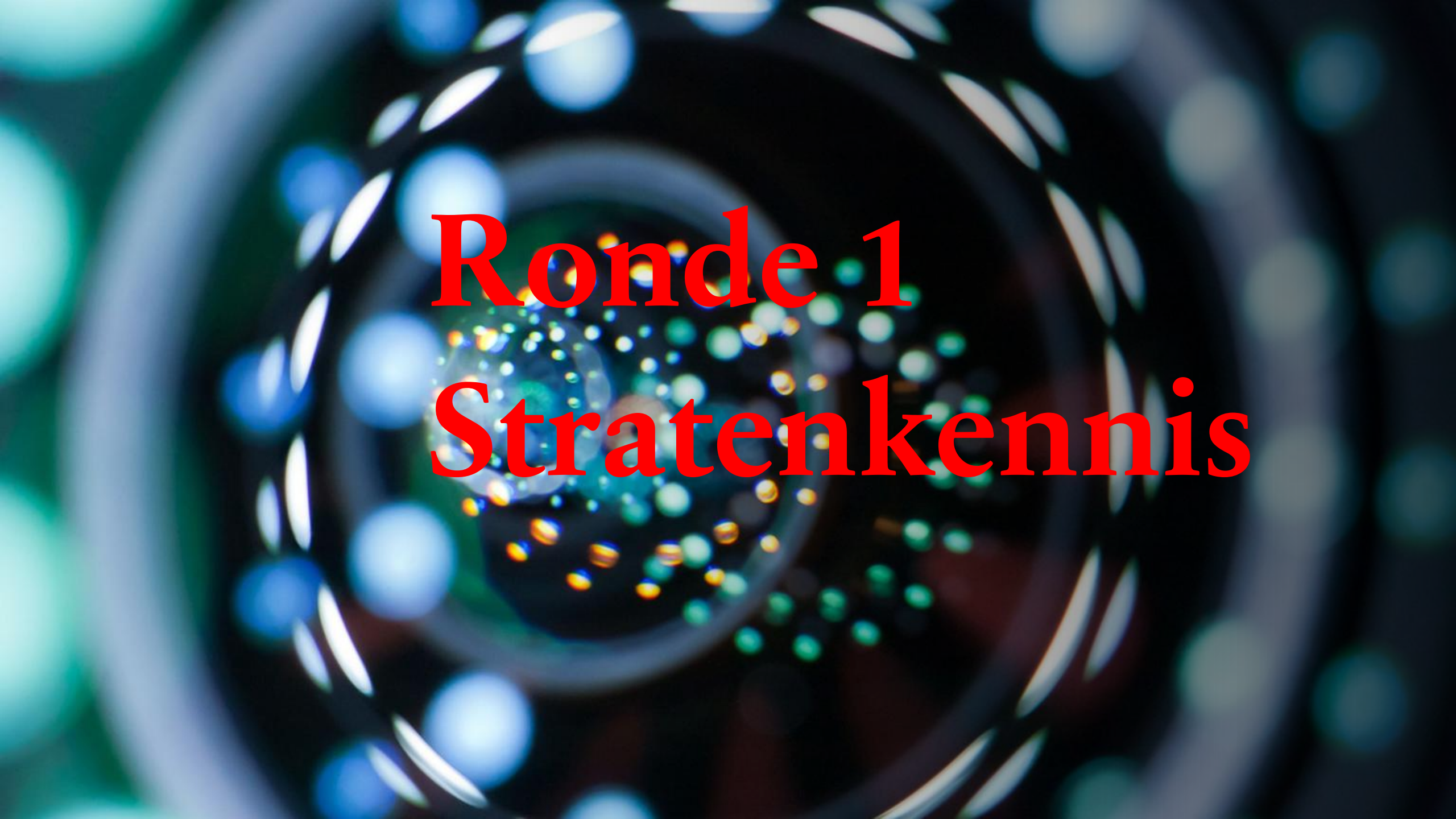

Ronde 1
Stratenkennis

Instructie

Steeds de <u>huidige</u> naam van de straat, weg, plein, etc. invullen

- **Welke straat zie je?**
- **Aan of op welke straat staat het getoonde object?**
- **Aan welke straat staat het getoonde gebouw?**
- **Over welke straat rijdt dit voertuig?**

Vraag 1

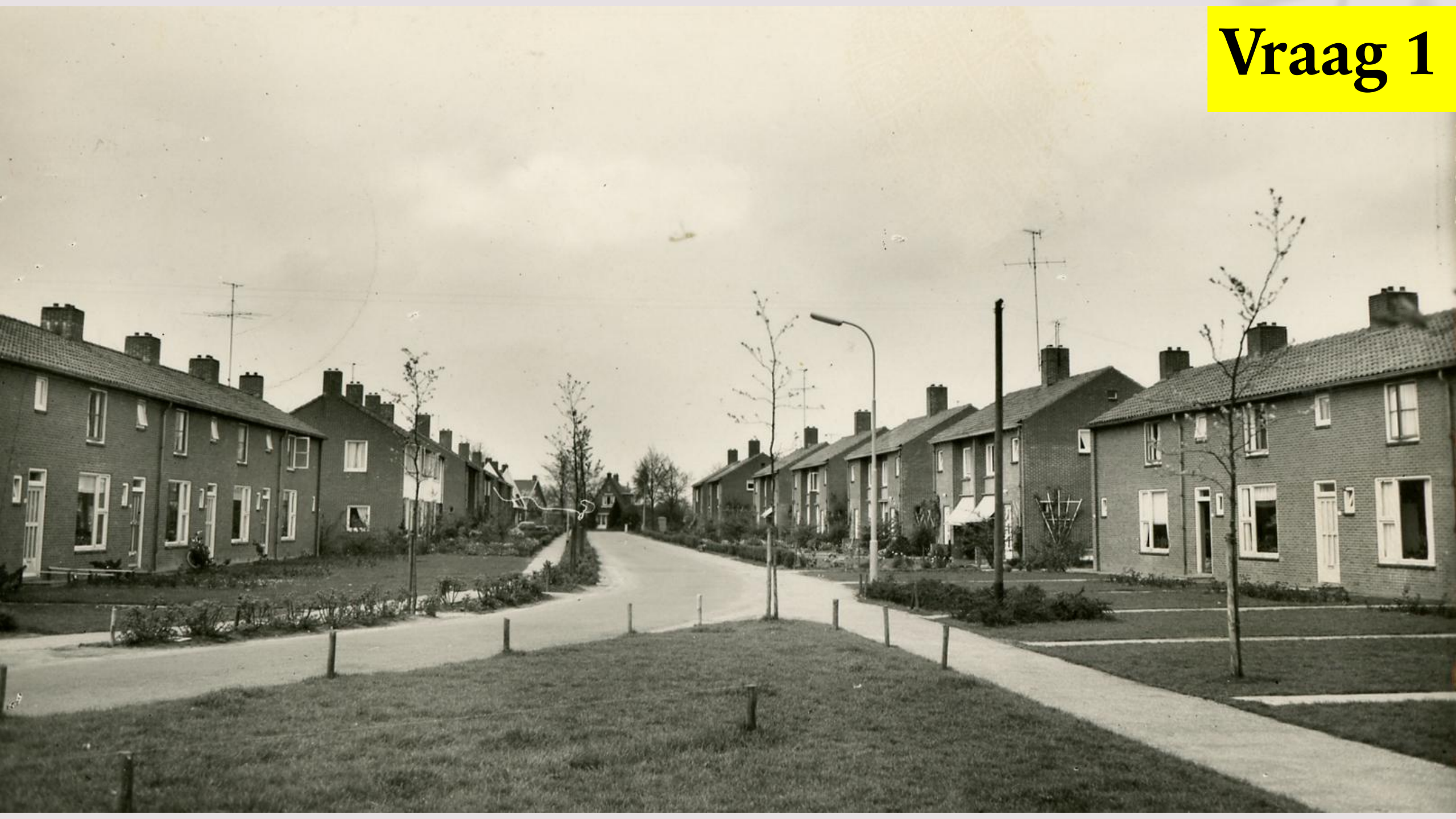

Vraag 2

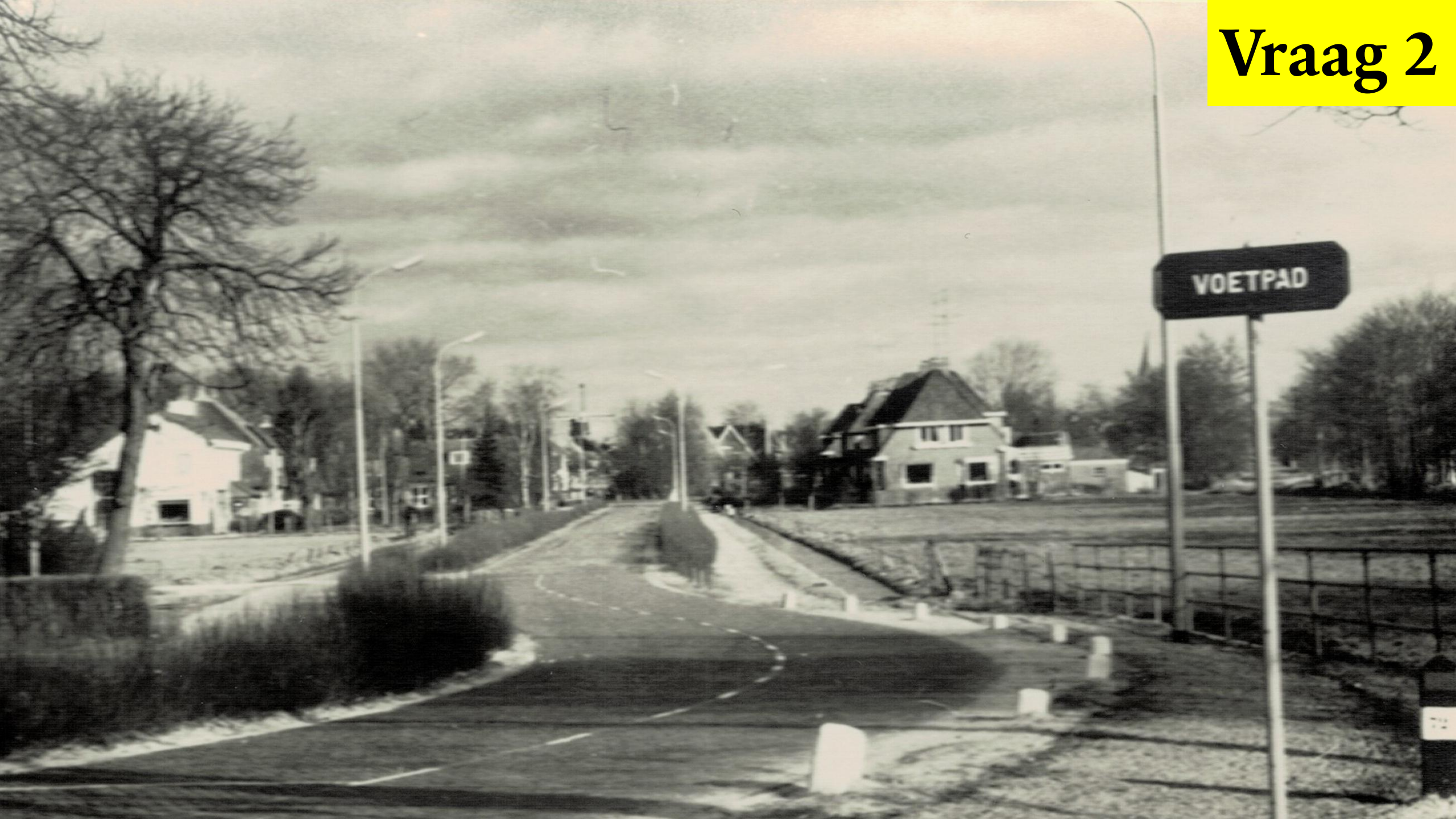

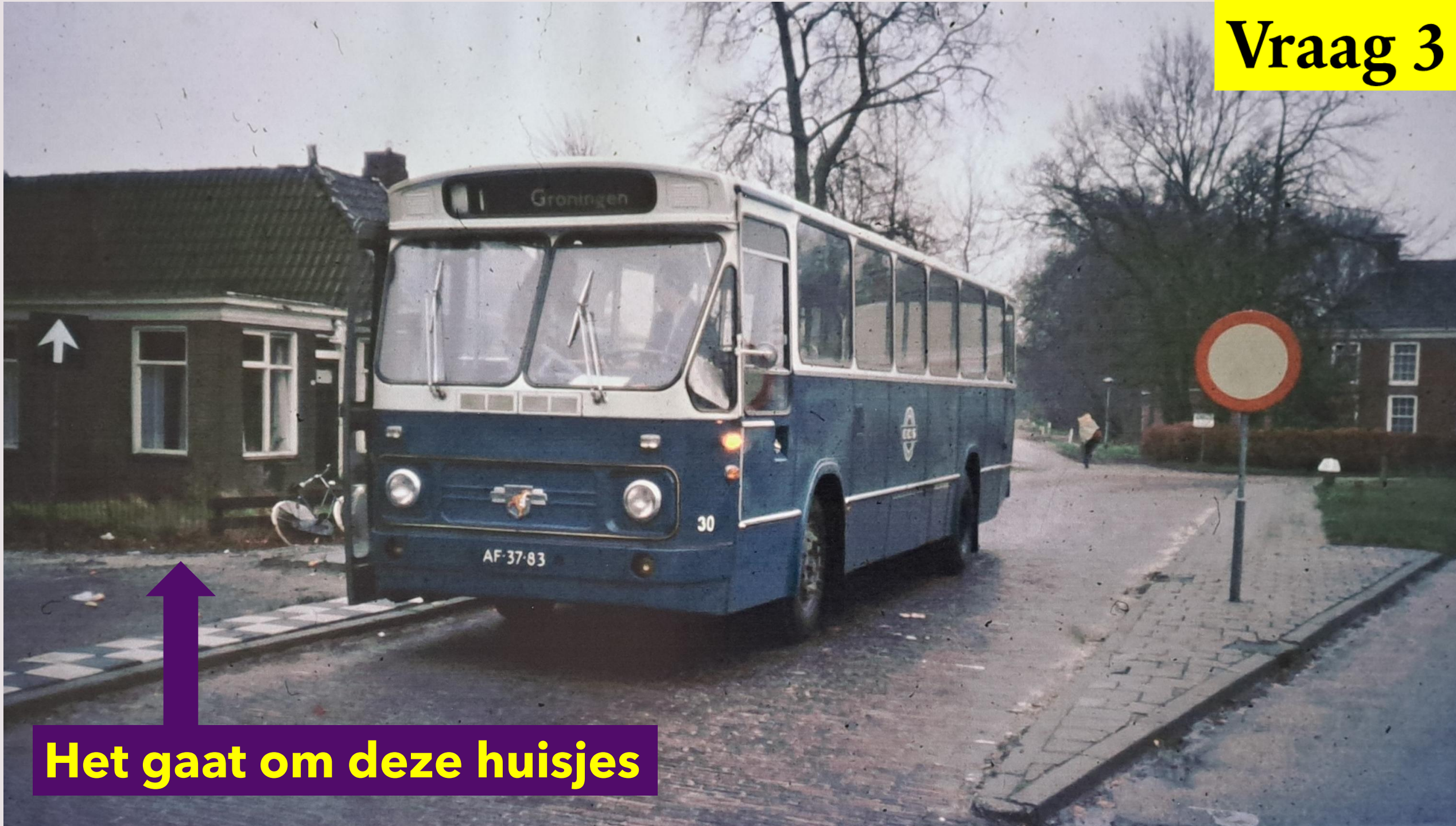
Vraag 3

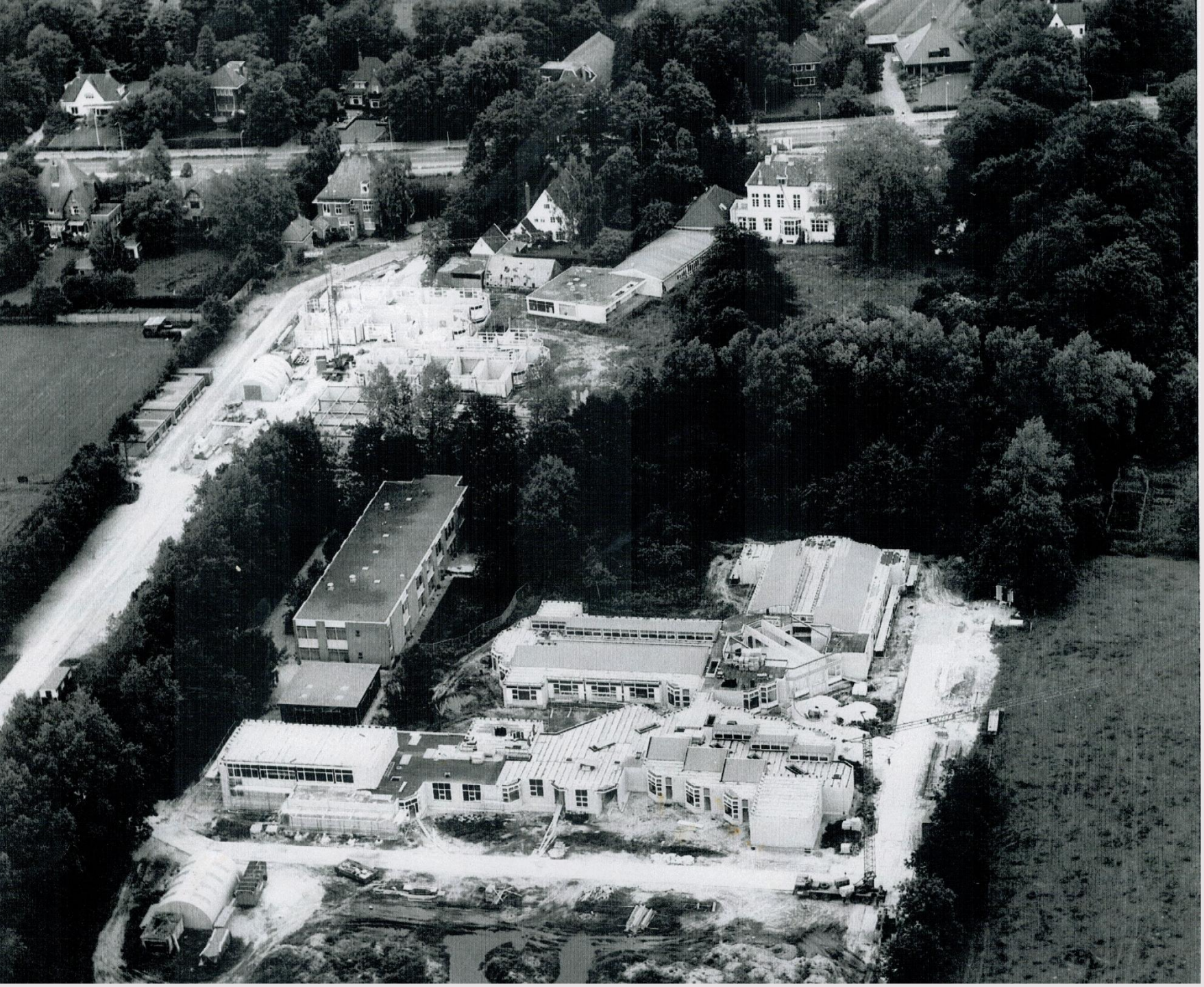

Groningen
30
AF-37-83
Het gaat om deze huisjes

Vraag 4

Vraag 5

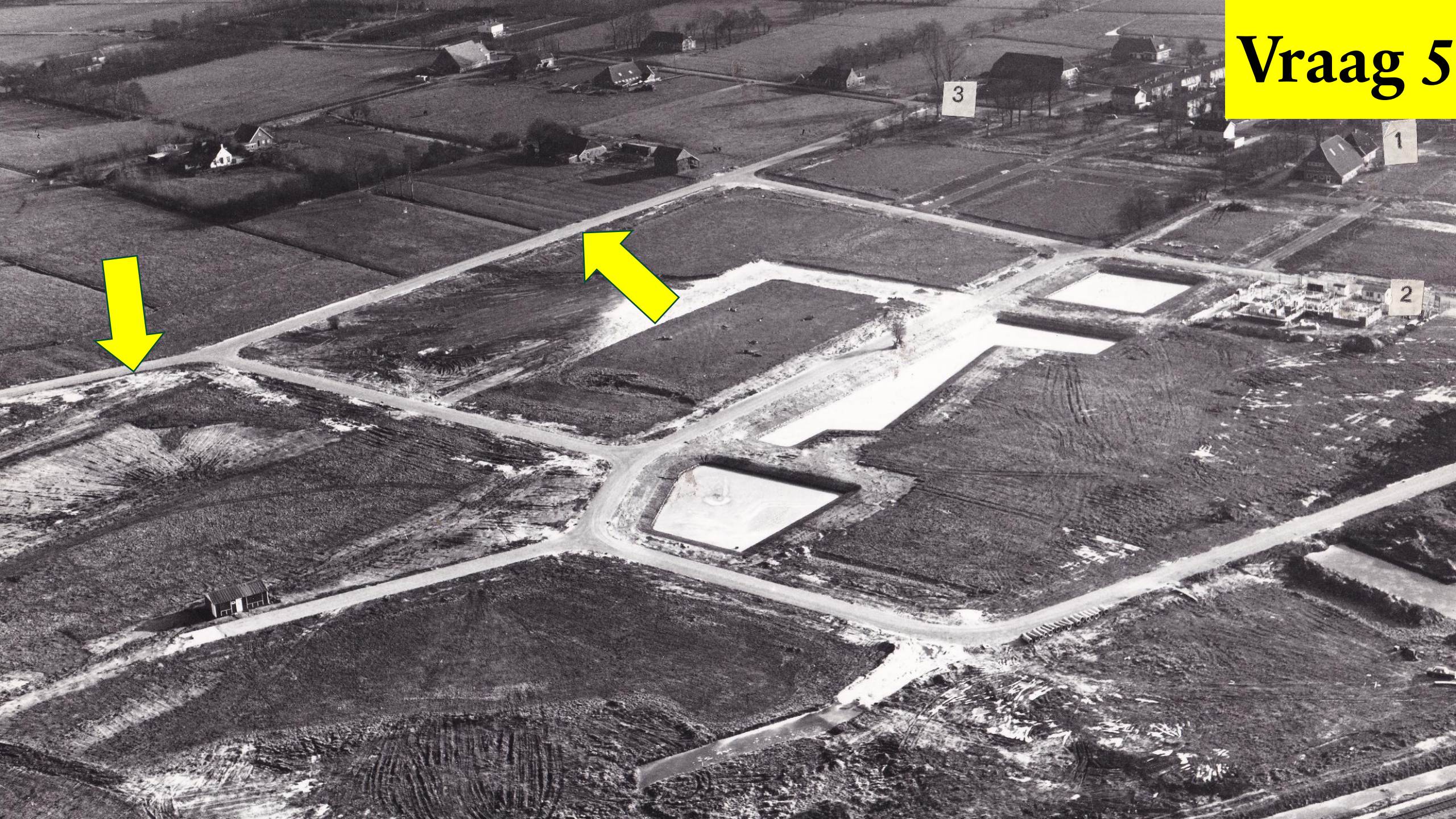

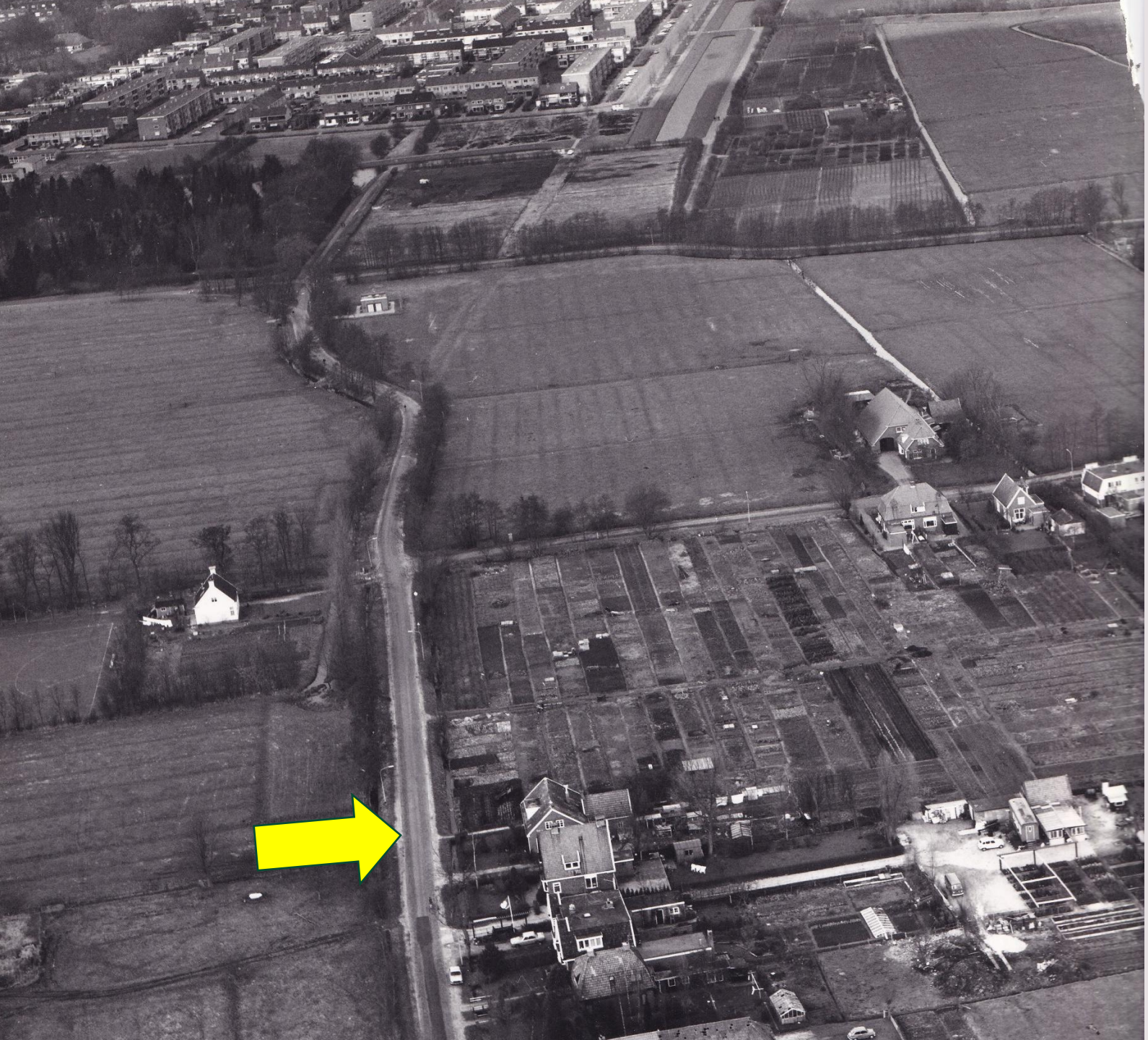

Vraag 6

Vraag 7

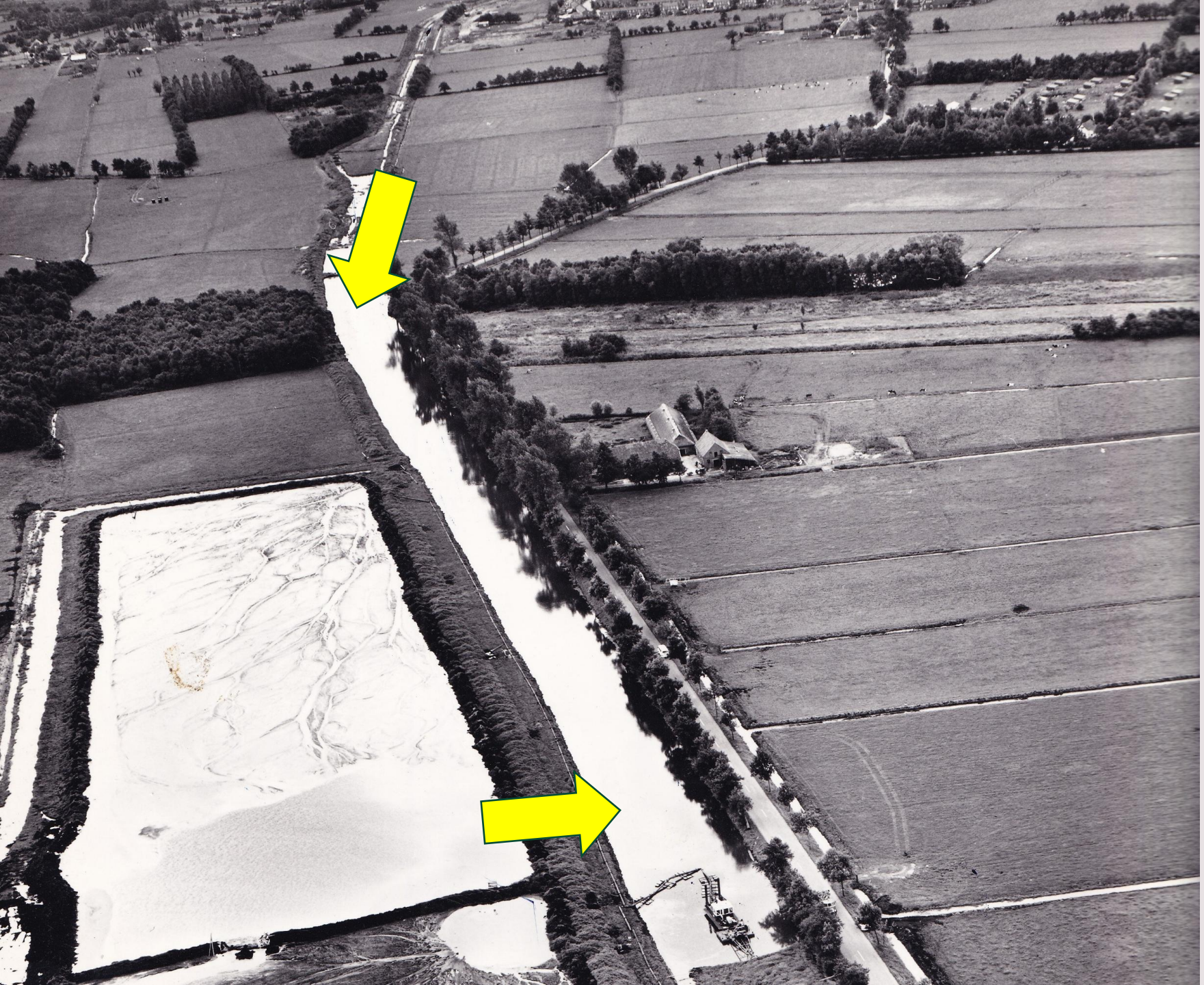

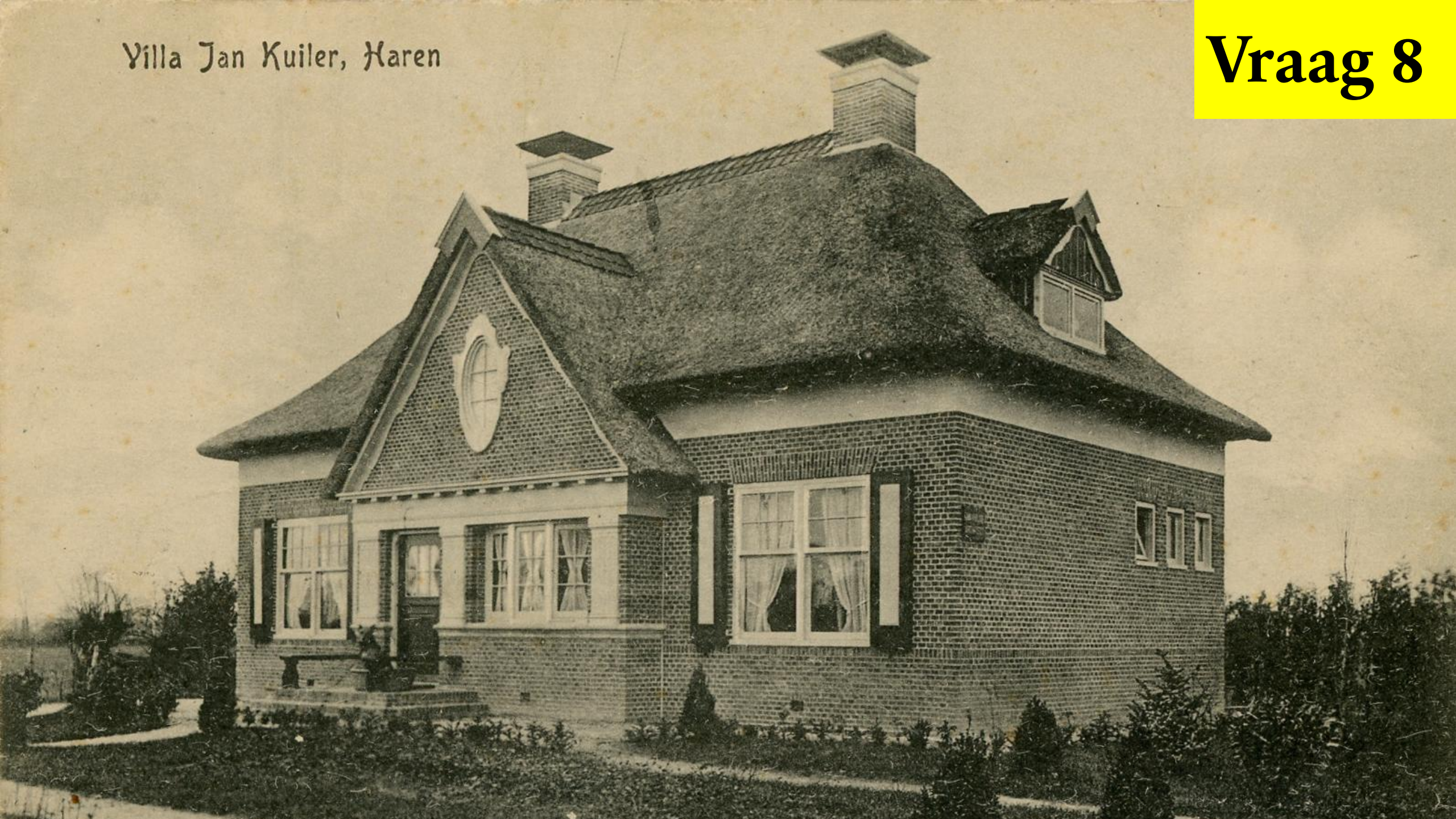

Vraag 8

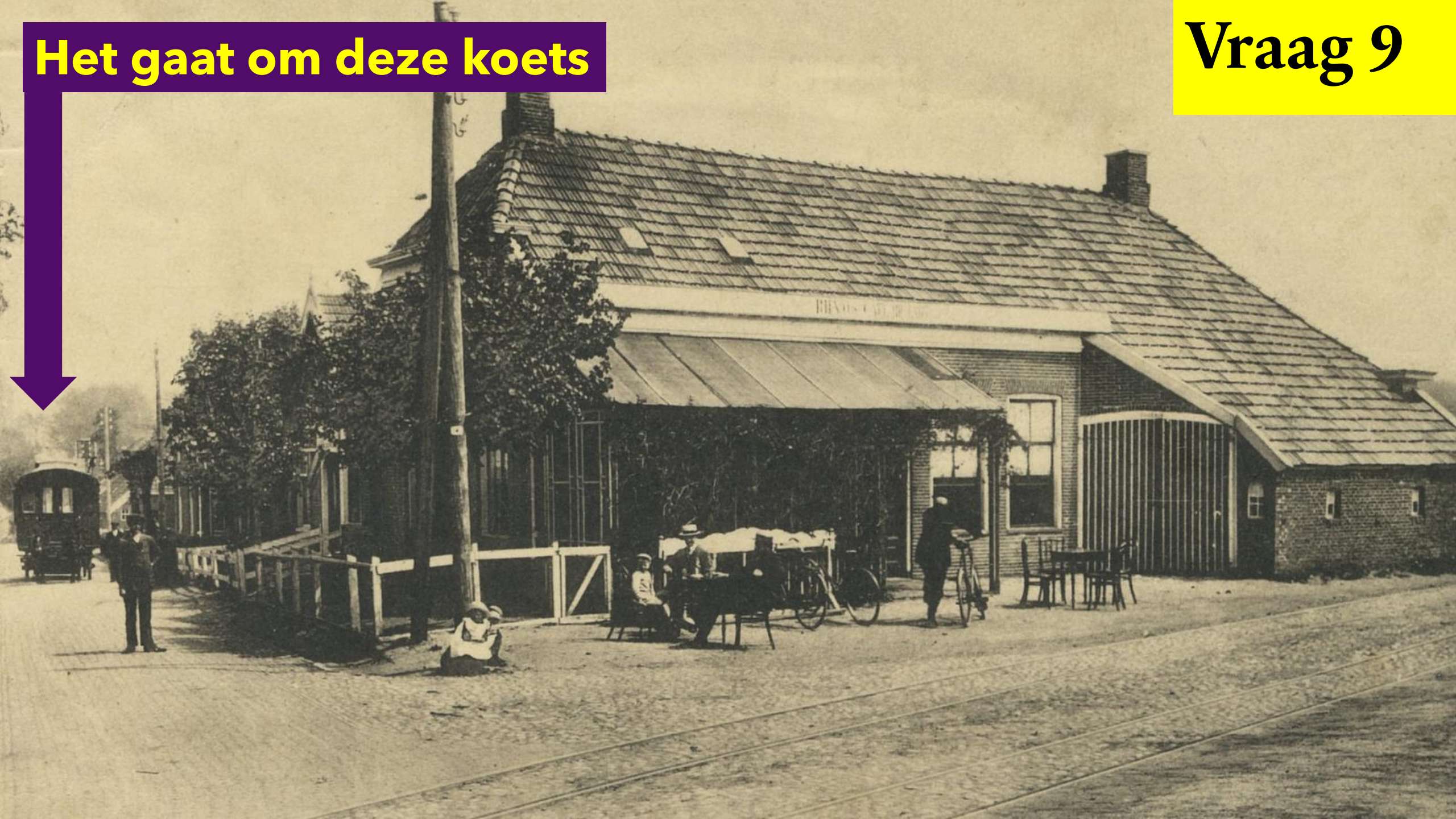
Het gaat om deze koets
Vraag 9

Vraag 10

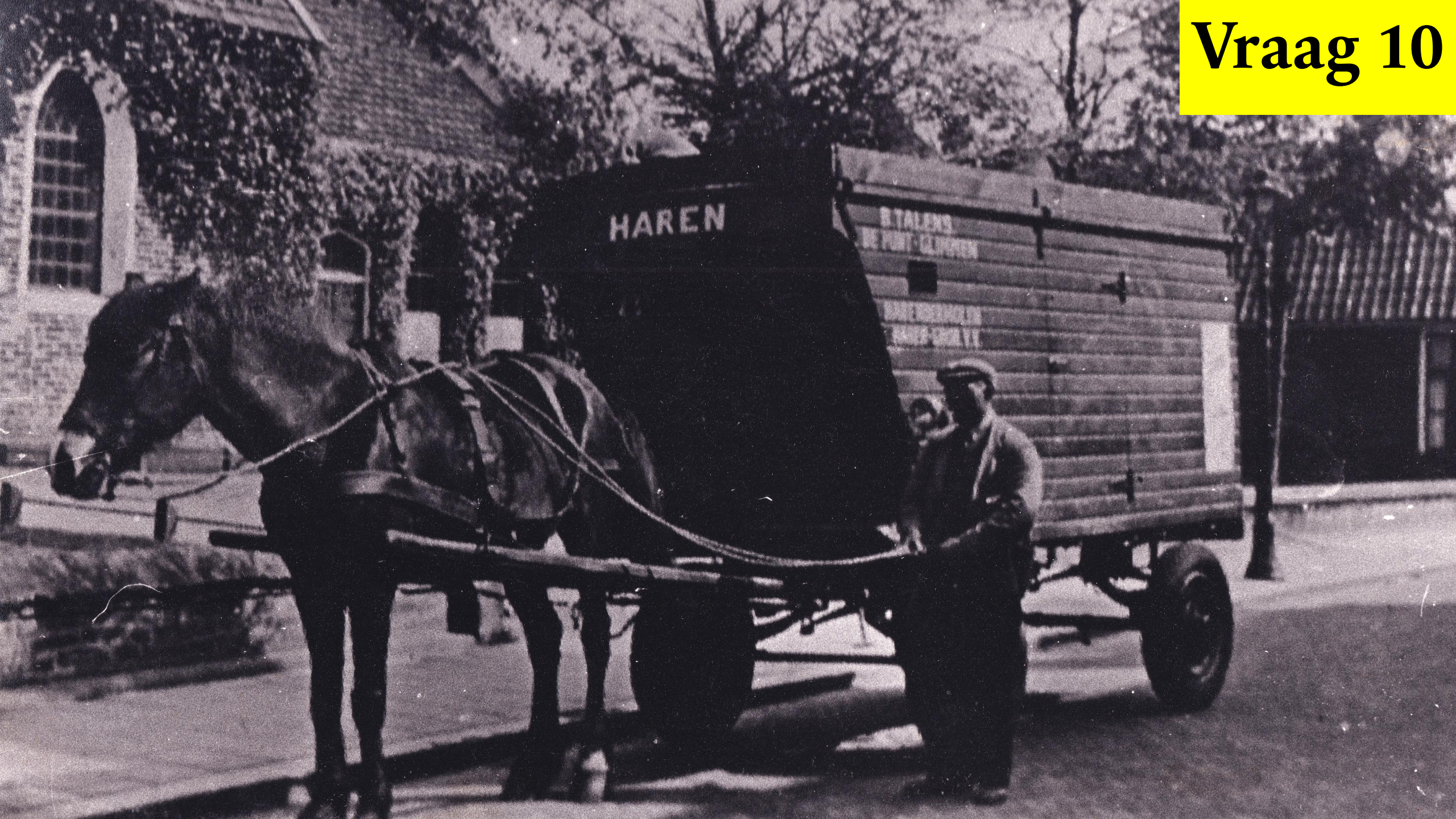

Antwoorden ronde 1

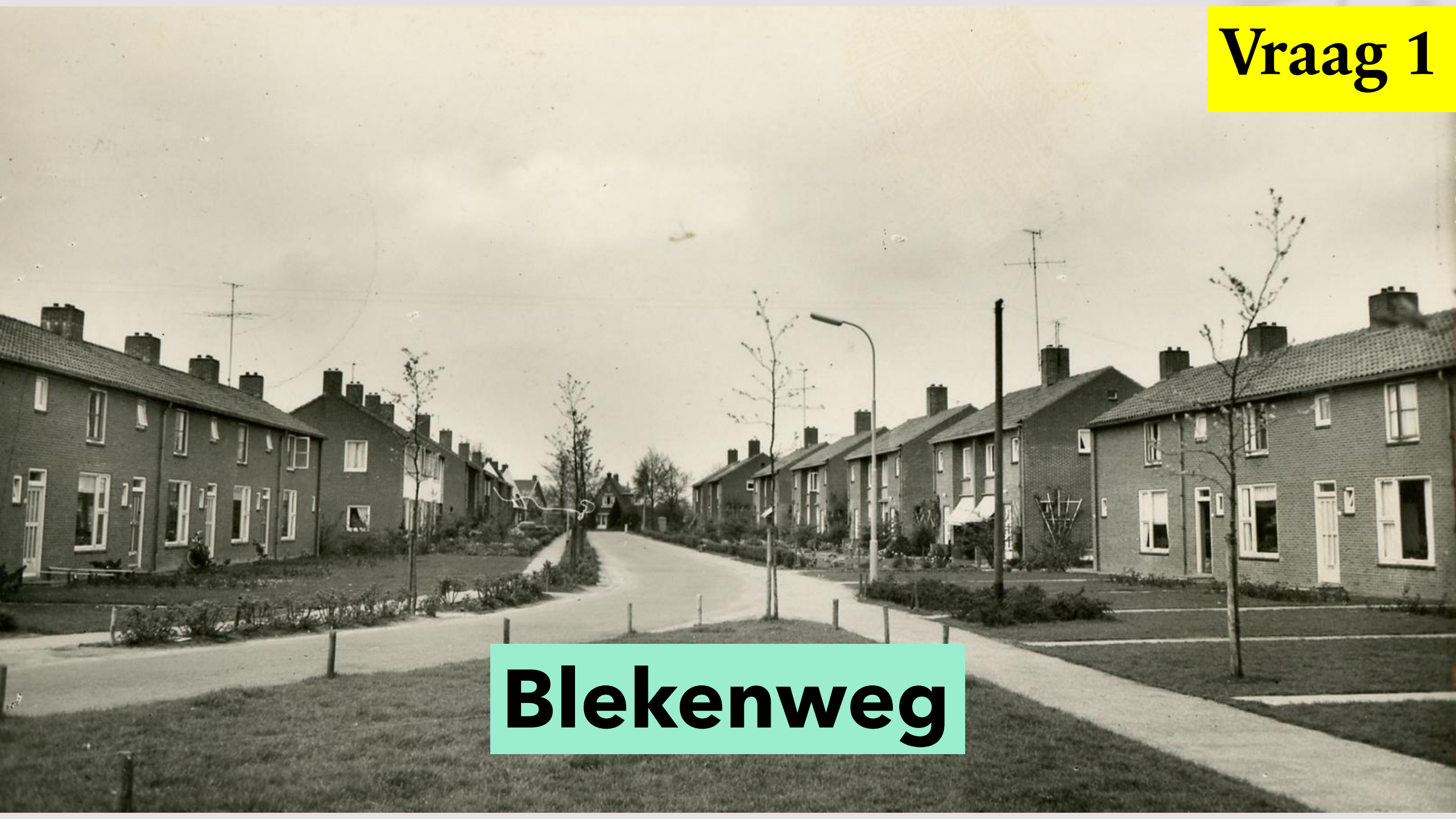
Vraag 1

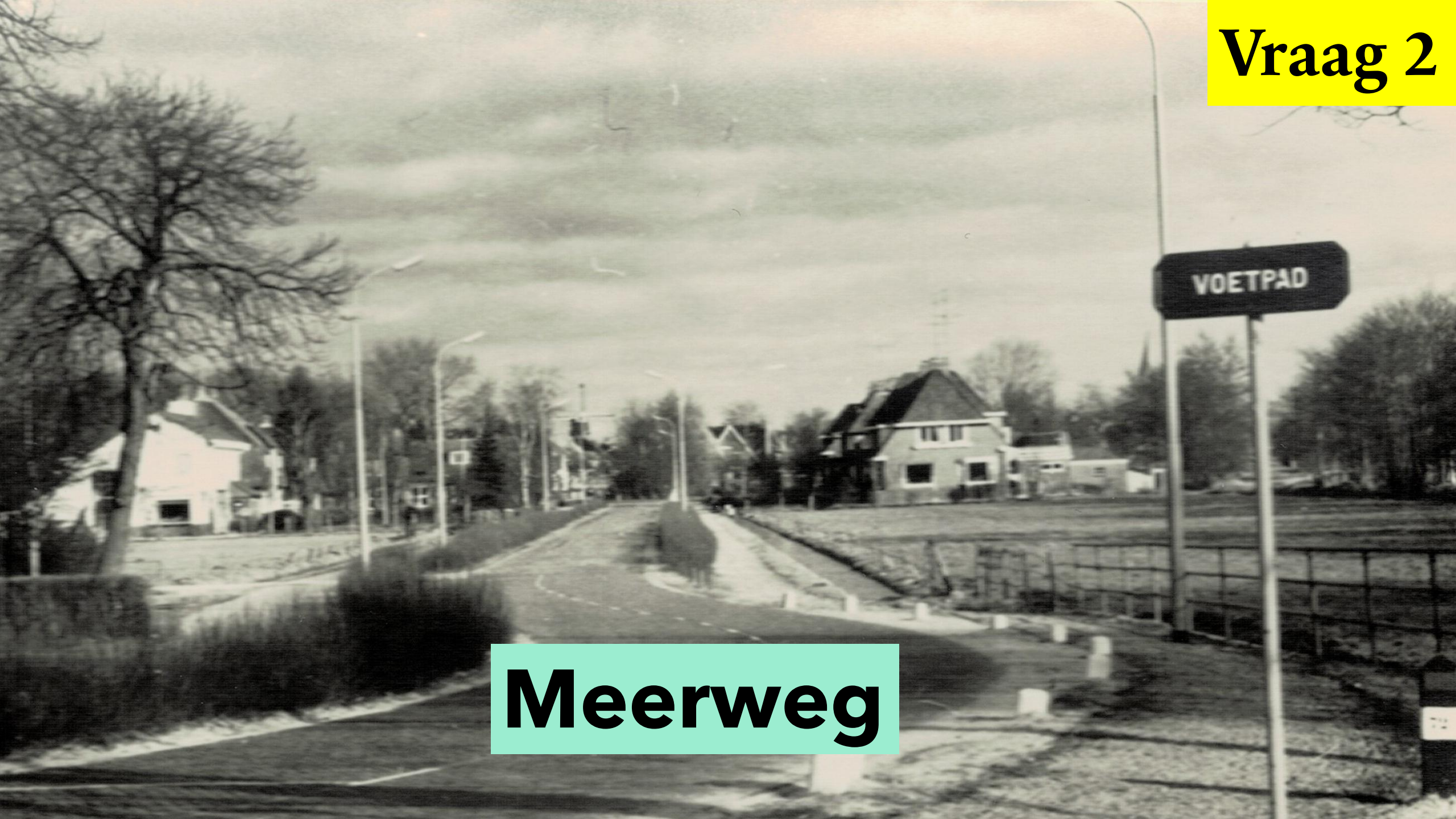

Blekenweg

Vraag 2

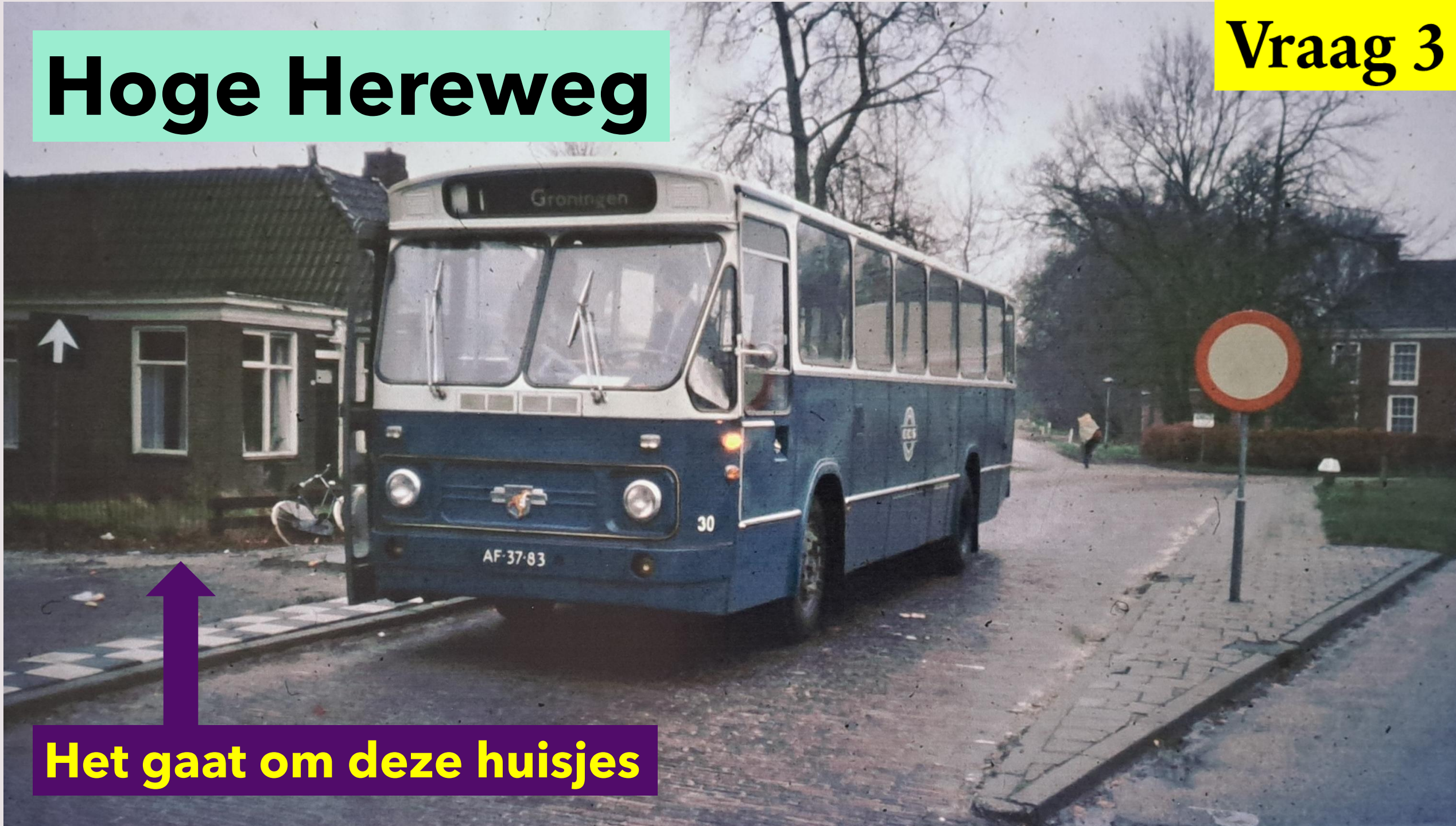

Meerweg

Hoge Hereweg
Vraag 3

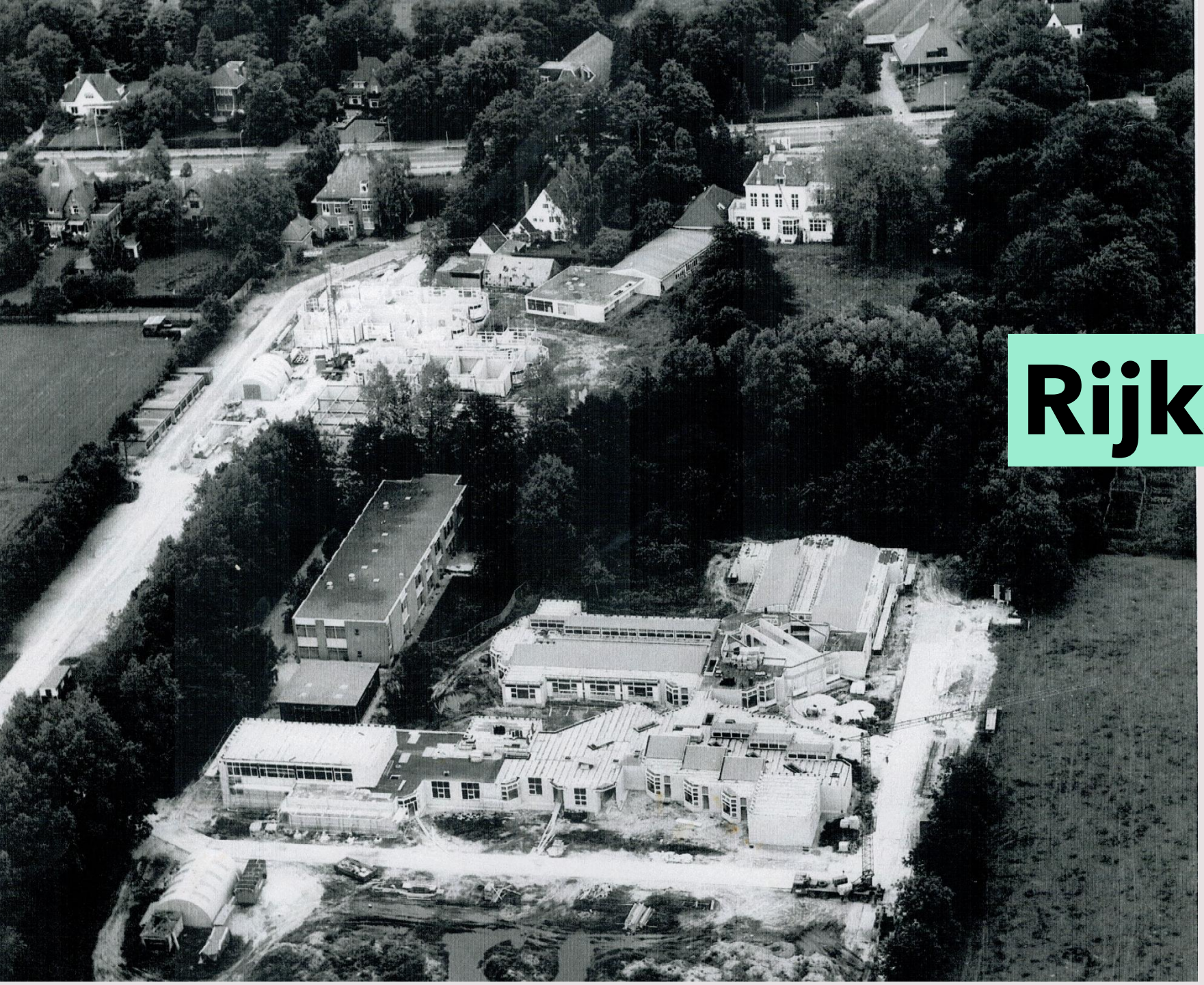

Groningen
30
AF-37-83
Het gaat om deze huisjes

Vraag 4

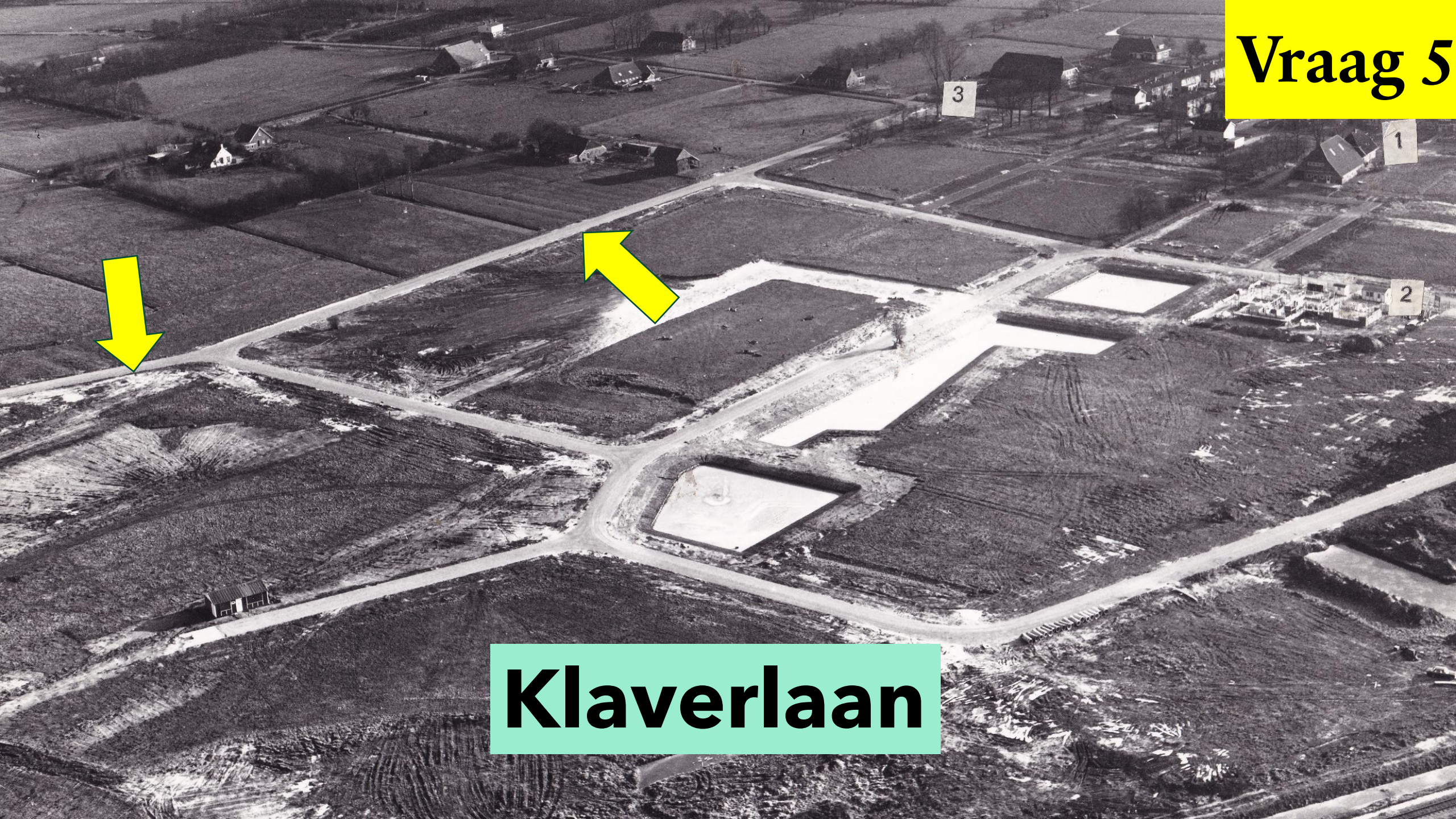

Rijksstraatweg

Vraag 5

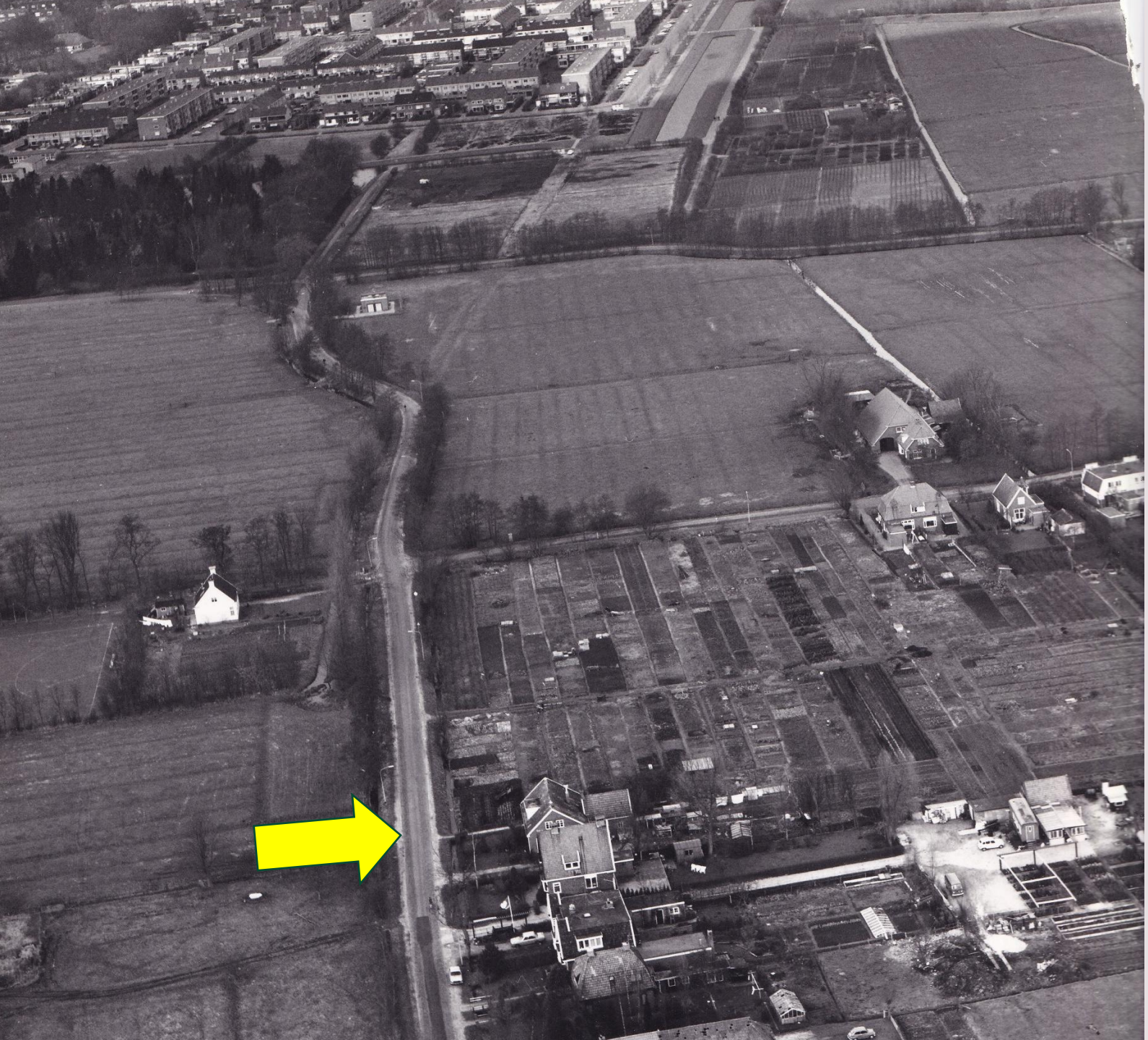

3
1
2
Klaverlaan

Vraag 6

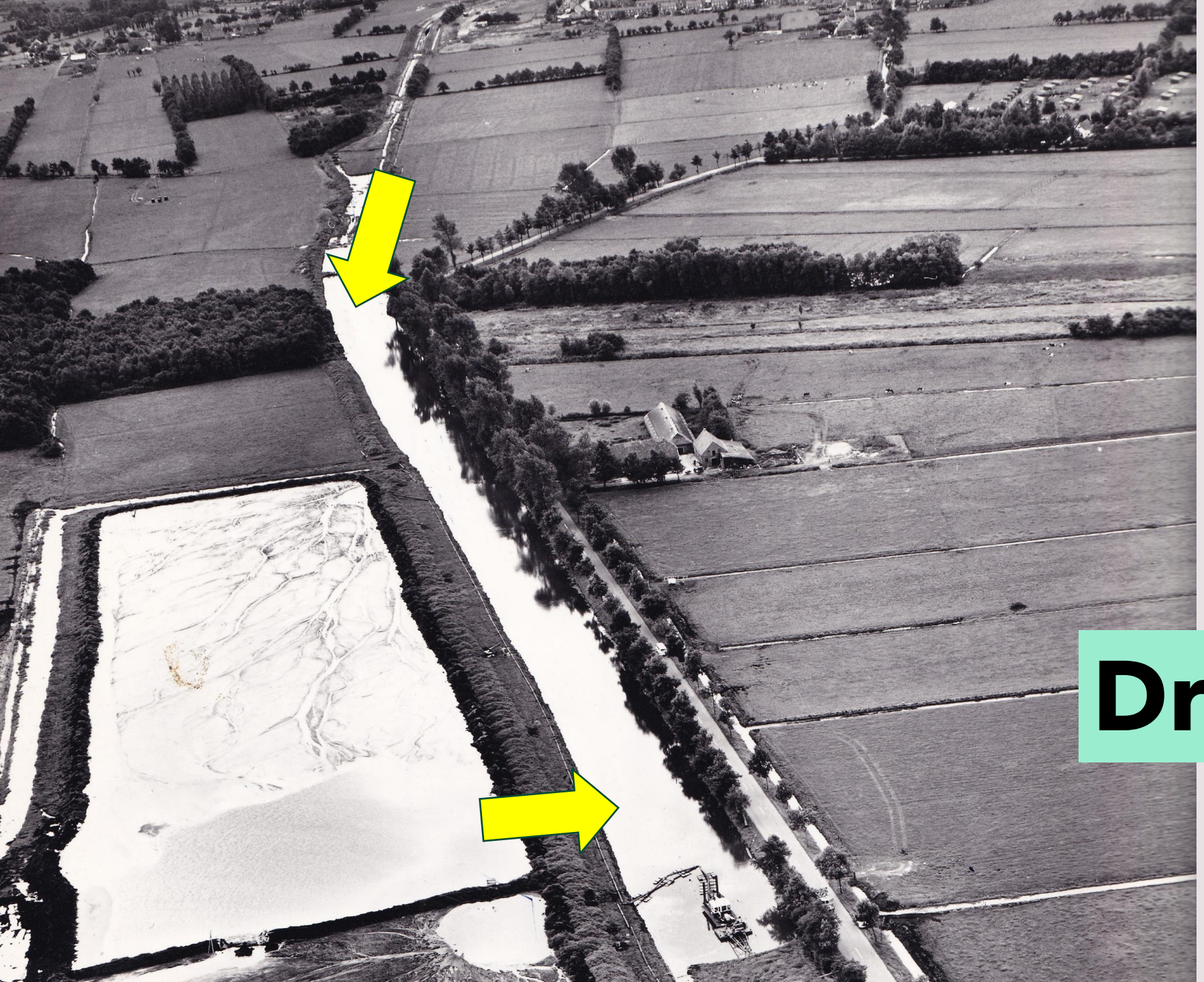

Kerklaan

Vraag 7

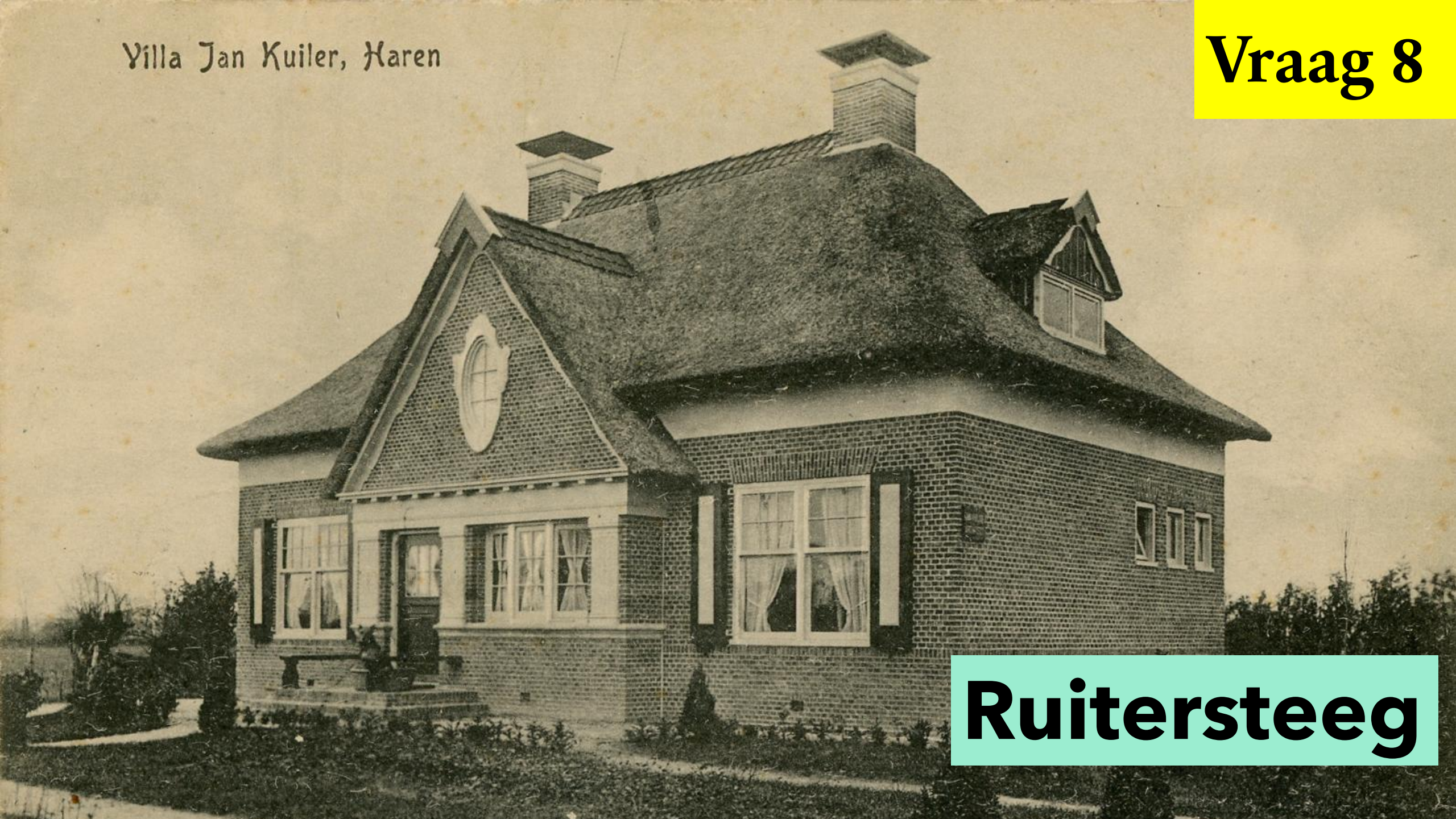

Dr. Ebelsweg

Villa Jan Kuiler, Haren
Vraag 8

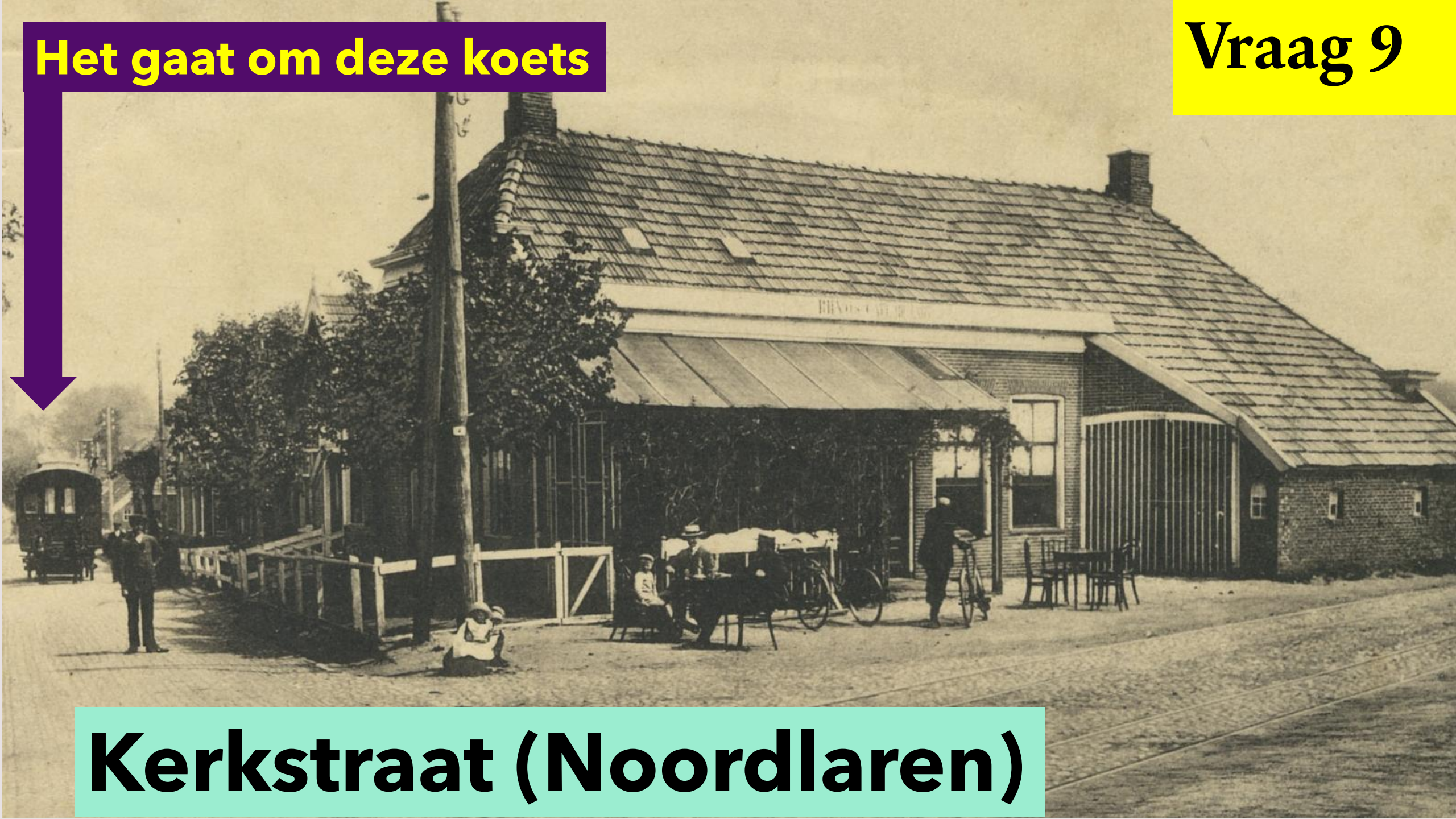

Ruitersteeg

Het gaat om deze koets
Vraag 9

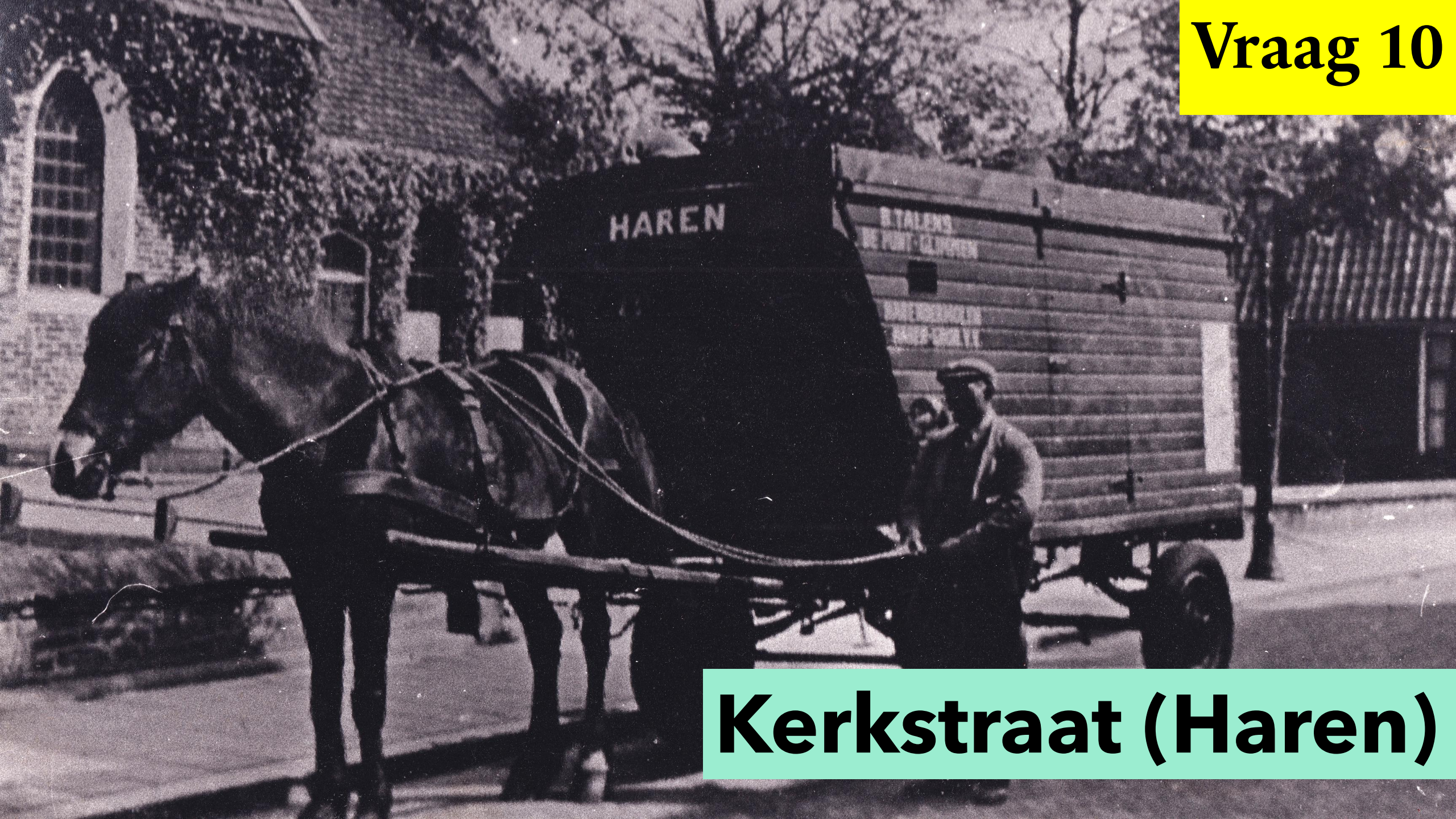

Kerkstraat (Noordlaren)

Vraag 10

Kerkstraat (Haren)